TERRE SUPERIORI

DIARIO DI BORDO DELLE TERRE DI PASSAGGIO

Questo diario appartiene a:

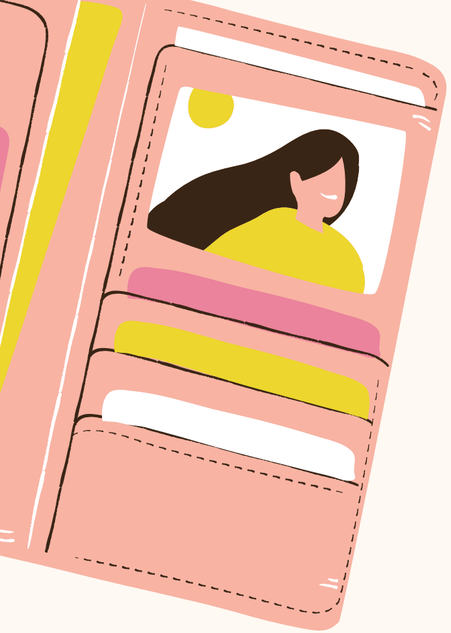

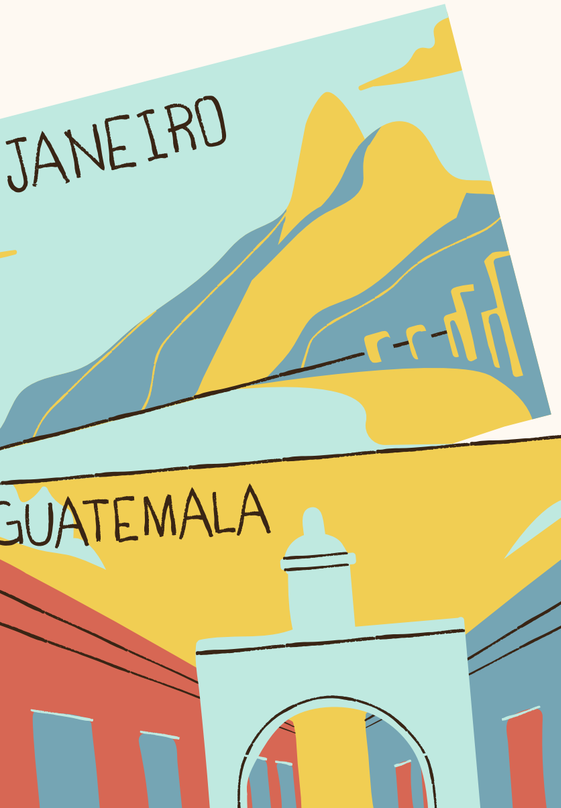

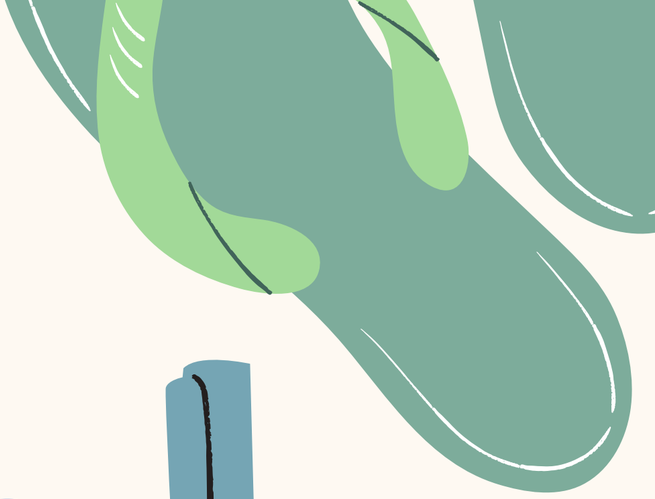

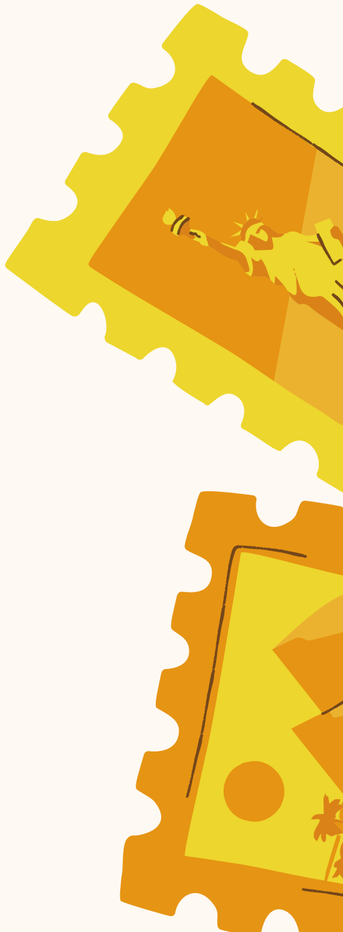

SUPERATO IL 1°CICLO

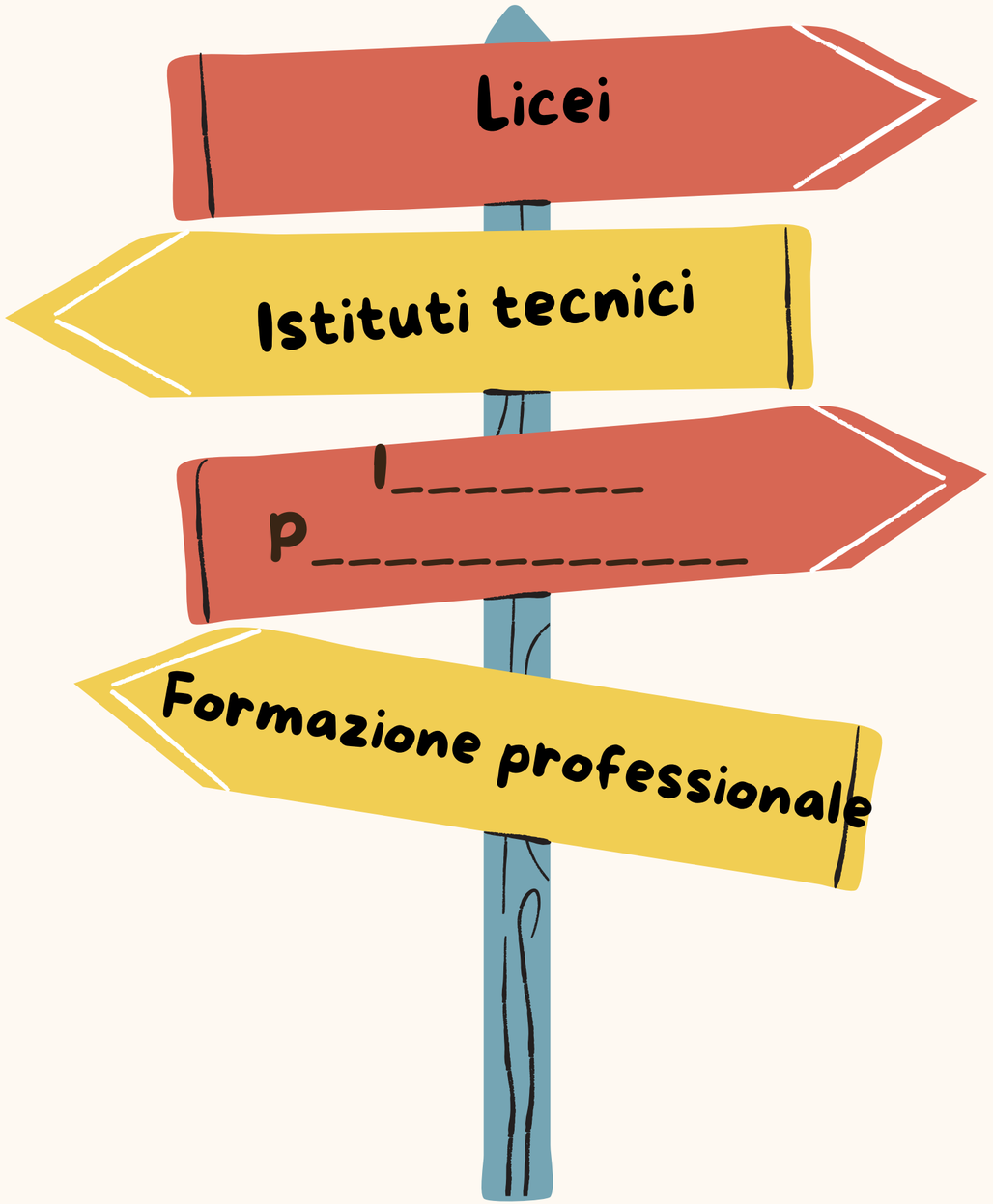

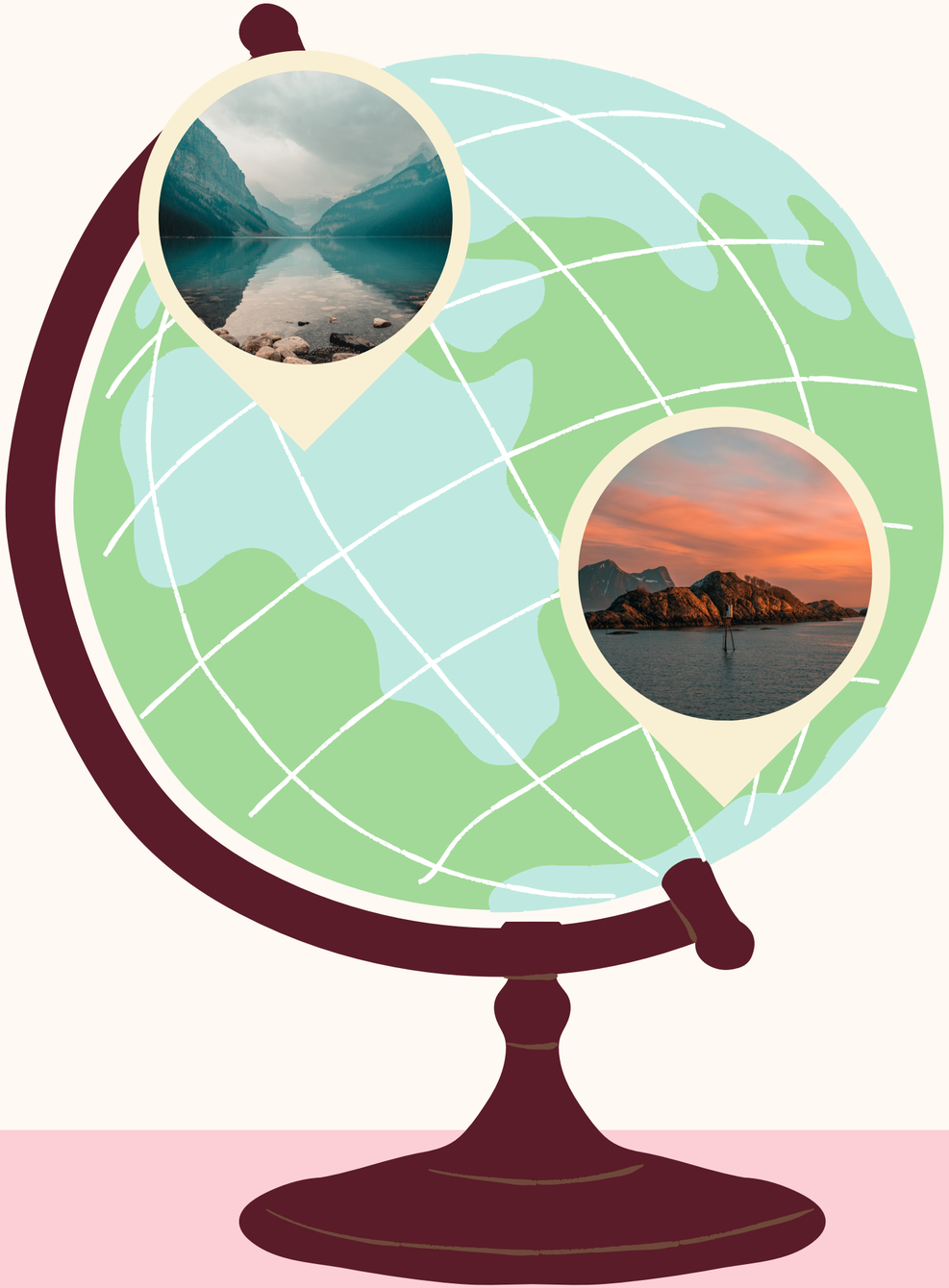

LICEI

6 percorsi, 8 indirizzi

Artistico

C_____

Scientifico

opzione I_____ S_____

Linguistico

Scienze umane

opzione E_____ S_____

Musicale e Coreutico

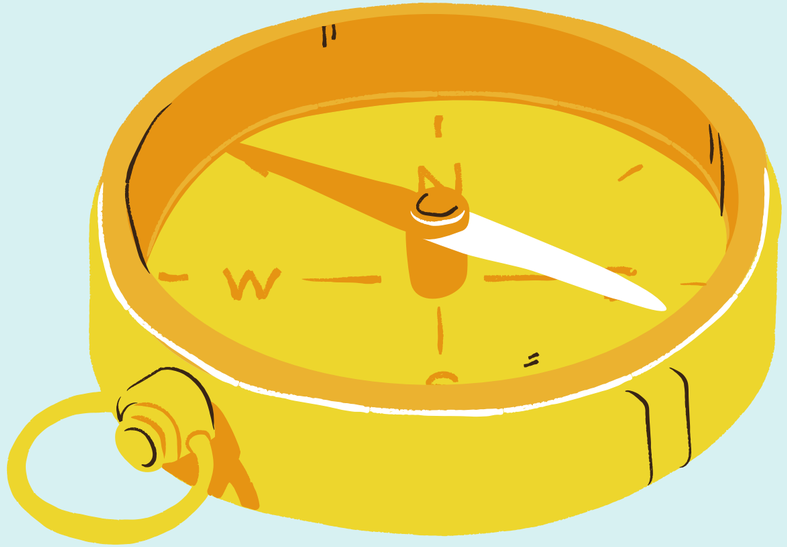

MI INTERESSA APPROFONDIRE IL LICEO.....

E HO SCOPERTO CHE:

- [ ] _____
- [ ] _____
- [ ] _____
- [ ] _____
- [ ] _____

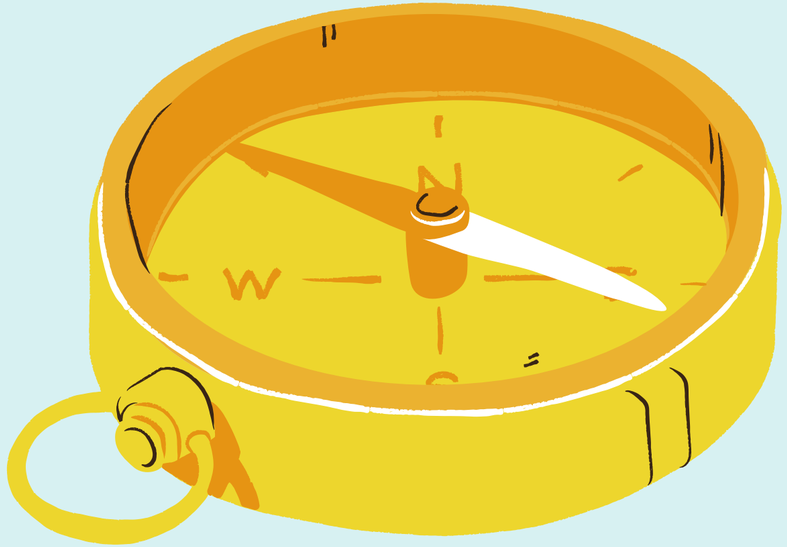

MI INTERESSA APPROFONDIRE IL LICEO.....

E HO SCOPERTO CHE:

- [ ] _____
- [ ] _____
- [ ] _____
- [ ] _____
- [ ] _____

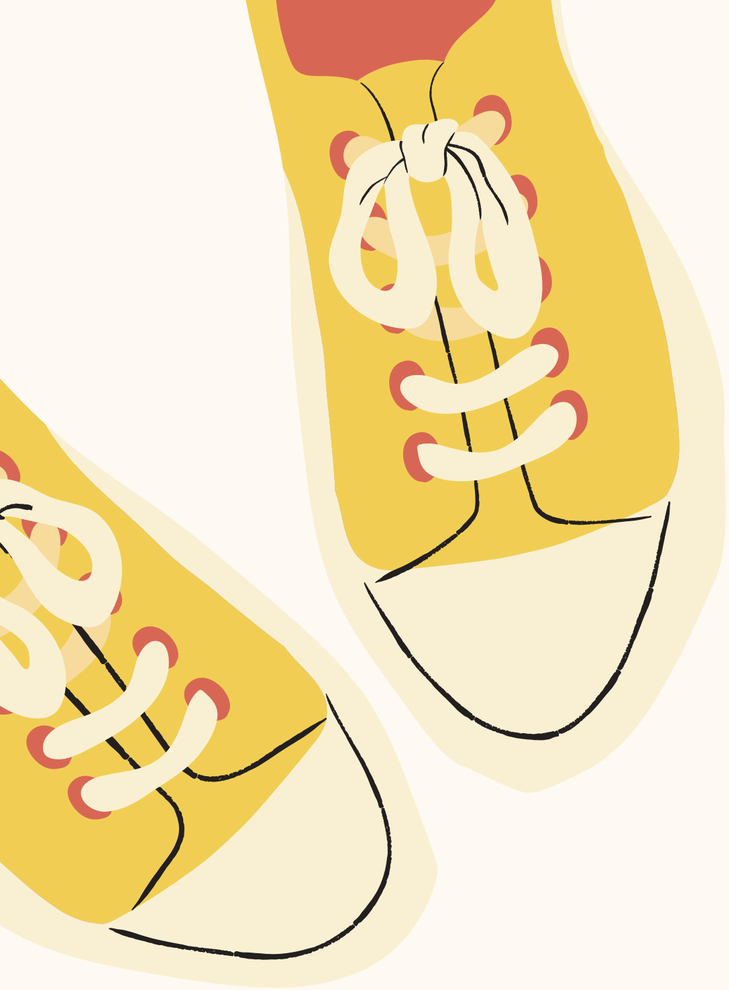

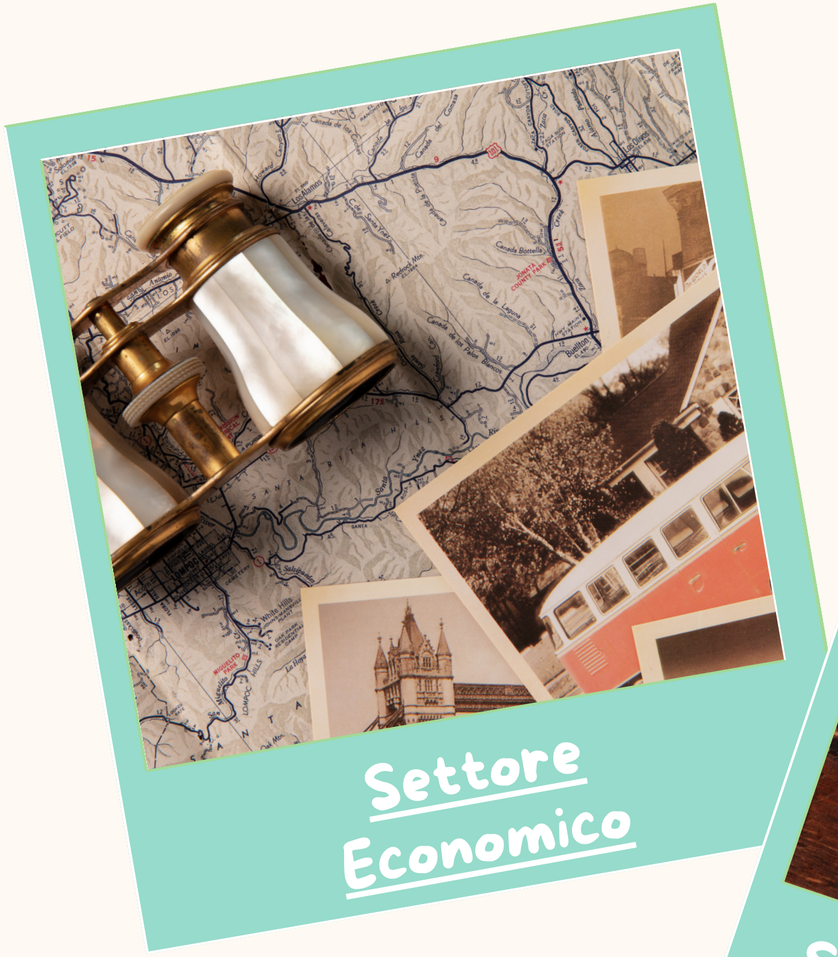

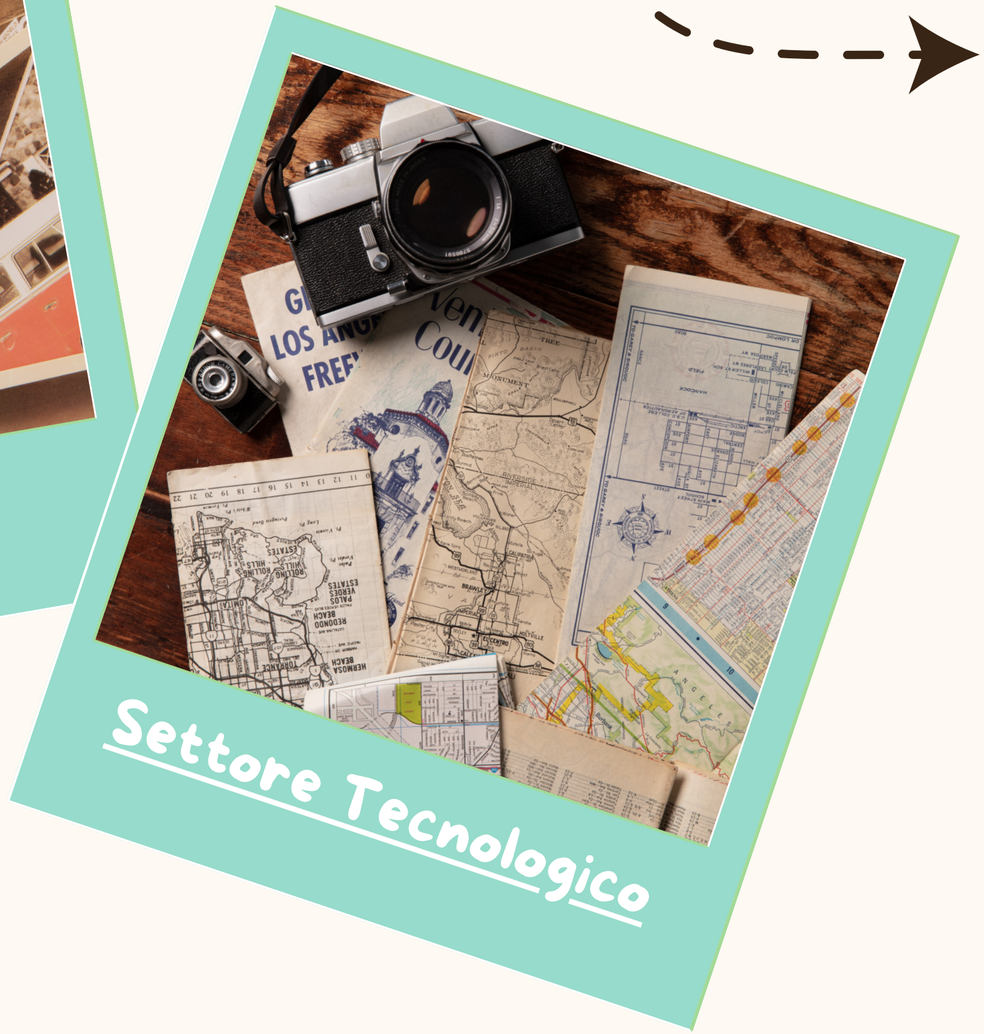

ISTITUTI TECNICI

PERCORSI FORMATIVI

- Amministrazione finanza e marketing
- Turismo
-
- Trasporti e logistica
-
- Elettronica ed elettrotecnica
- Informatica e telecomunicazioni
- Agraria, agroalimentare e agroindustria
-
- Chimica, materiali e biotecnologie
-

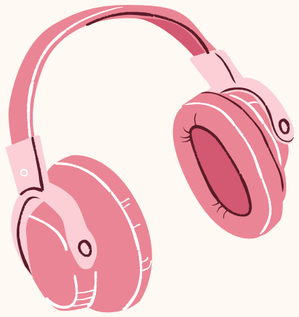

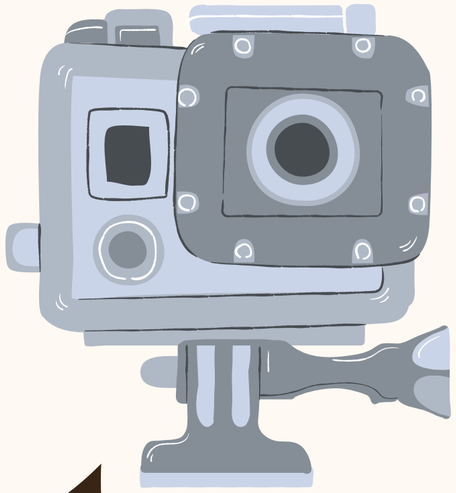

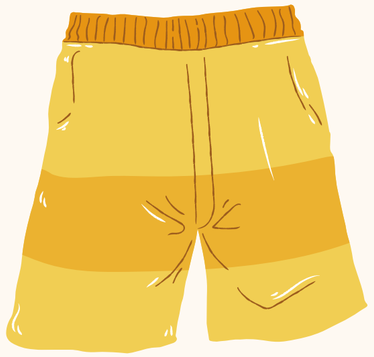

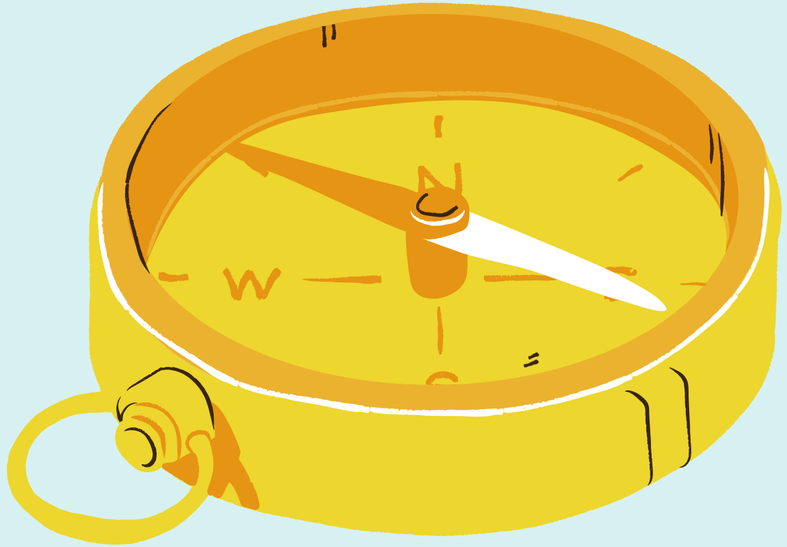

MI INTERESSA APPROFONDIRE IL PERCORSO.....

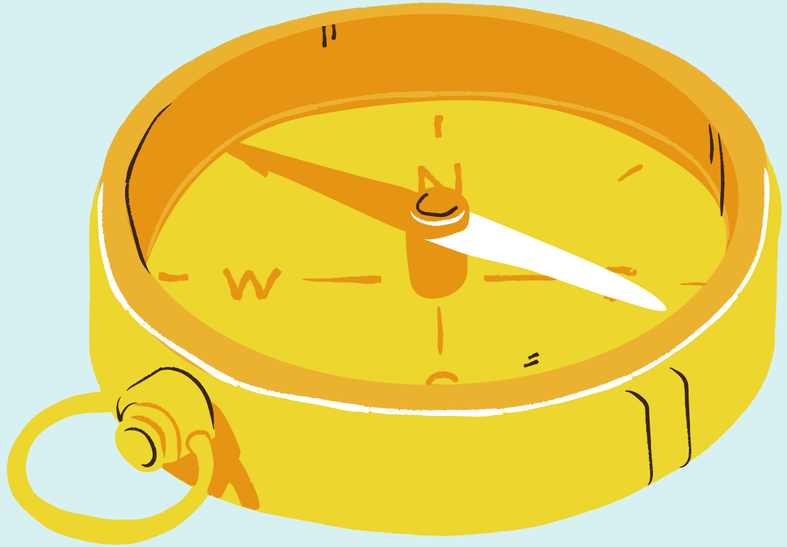

E HO SCOPERTO CHE:

- [ ] _____
- [ ] _____
- [ ] _____
- [ ] _____
- [ ] _____

MI INTERESSA APPROFONDIRE IL PERCORSO.....

E HO SCOPERTO CHE:

- [ ] _____
- [ ] _____
- [ ] _____
- [ ] _____
- [ ] _____

ISTITUTI PROFESSIONALI

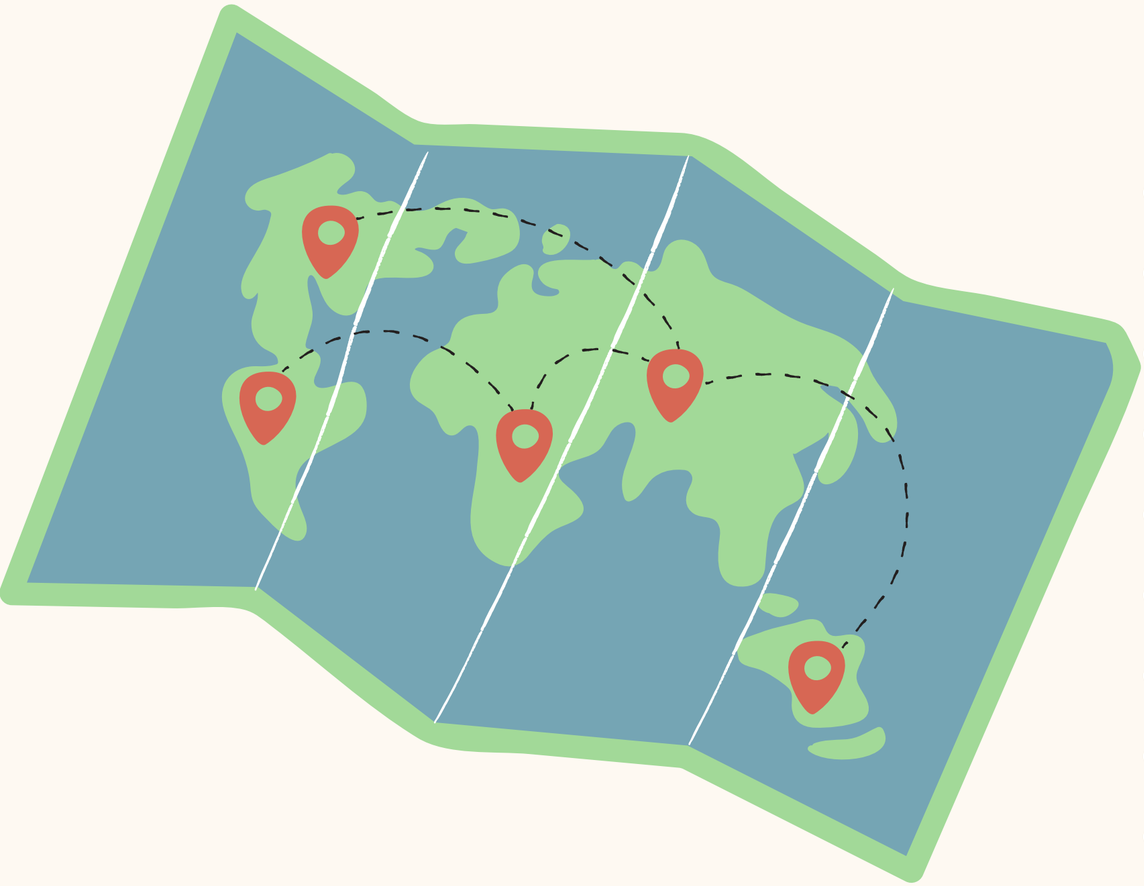

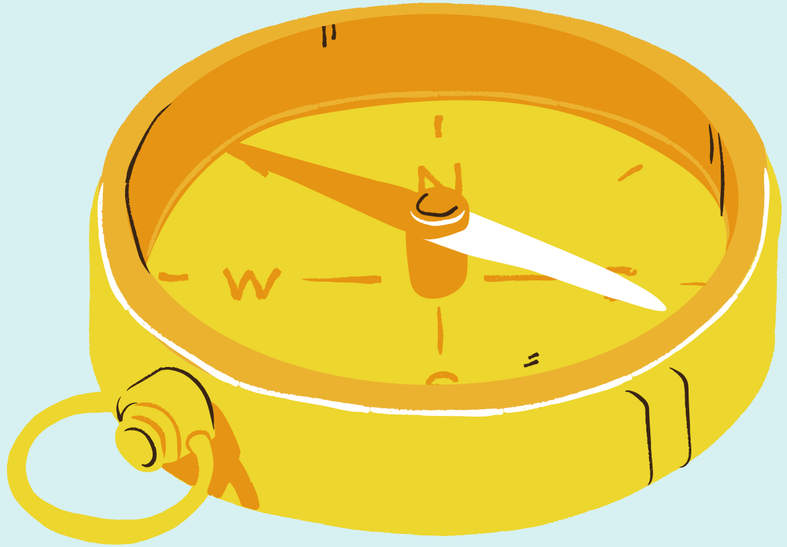

- Agricoltura, sviluppo rurale, valorizzazione dei prodotti del territorio e gestione delle risorse forestali e montane
- Pesca commerciale e produzioni ittiche
- Industria e artigianato per il made in Italy
-
- Gestione delle acque e risanamento ambientale
- Servizi commerciali
- Enogastronomia e ospitalità alberghiera
-
- Servizi per la sanità e l’assistenza sociale
- Arti ausiliarie delle professioni sanitarie (O_____)
- Arti ausiliarie delle professioni sanitarie (O_____)

MI INTERESSA APPROFONDIRE IL PERCORSO.....

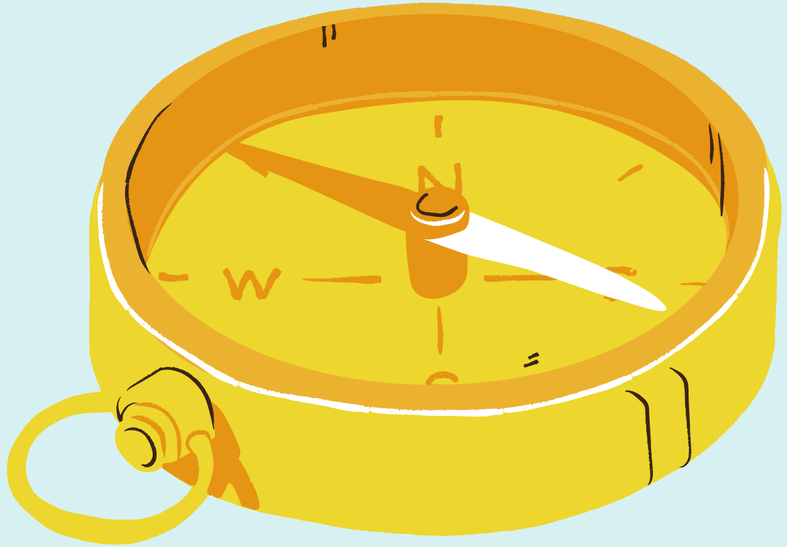

E HO SCOPERTO CHE:

- [ ] _____
- [ ] _____
- [ ] _____
- [ ] _____
- [ ] _____

MI INTERESSA APPROFONDIRE IL PERCORSO.....

E HO SCOPERTO CHE:

- [ ] _____
- [ ] _____
- [ ] _____
- [ ] _____
- [ ] _____

Quiz finale

1. Quanti anni dura un istituto professionale?
2. Qual è il percorso più adatto per chi vuole sperimentare e mettersi alla prova con le tecnologie e le scienze?
3. Quale tipologia di scuola superiore propone percorsi più direttamente collegabili al mondo del lavoro?
4. Quale scuola superiore dovrai frequentare per poterti successivamente iscrivere all'università?
5. In quale indirizzo si studia il greco antico?